ДАВАЙ ПОСЧИТАЕМ

Молодец!
Наклейка «Молодец»

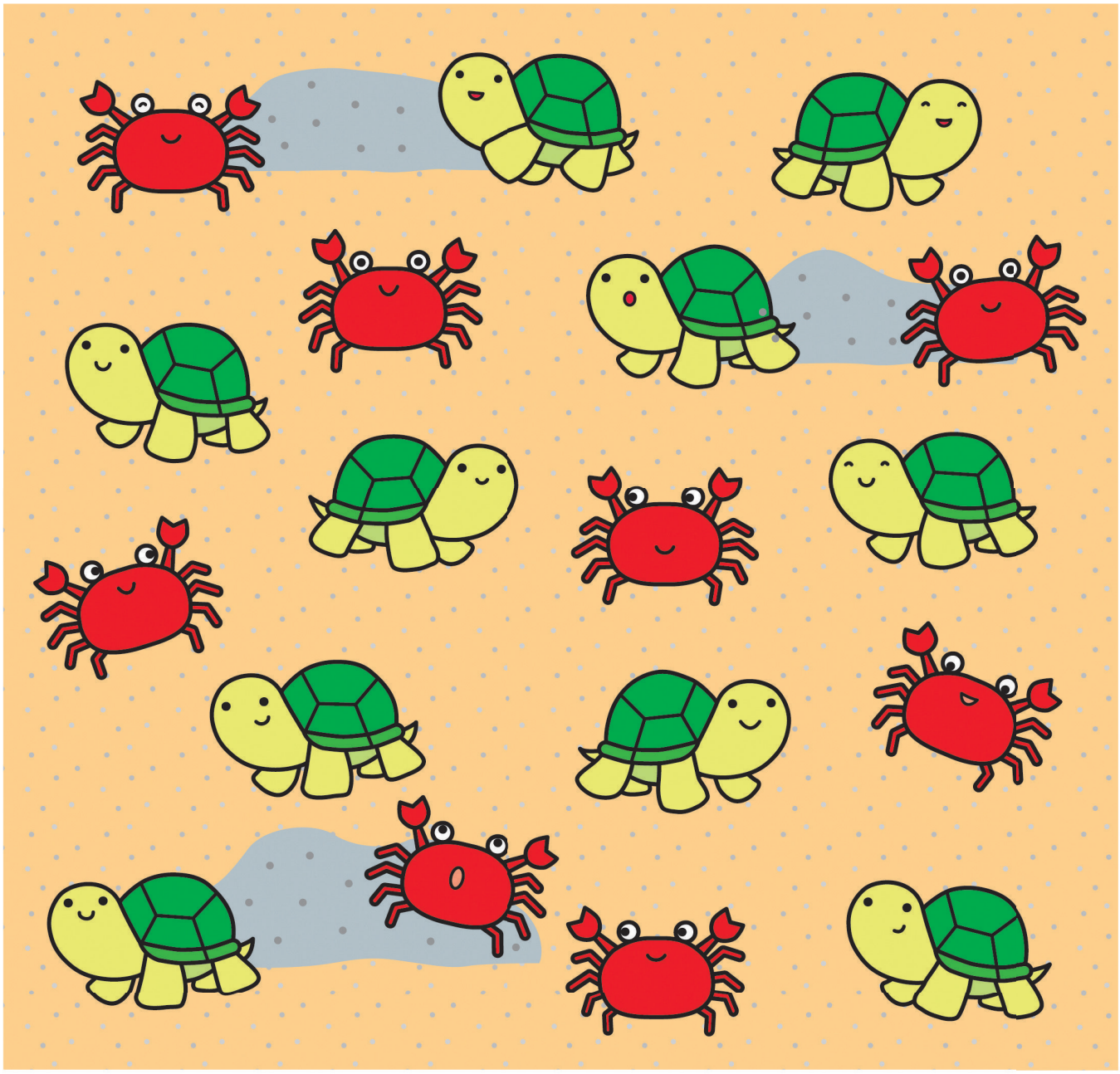

Посчитай черепашек, затем раскрась такое же количество внизу страницы.

ДАВАЙ СРАВНИМ КОЛИЧЕСТВО

Для родителей. В заданиях на страницах 34–38 ребёнок должен будет сравнить количество разных предметов.

Молодец!
Наклейка «Молодец»

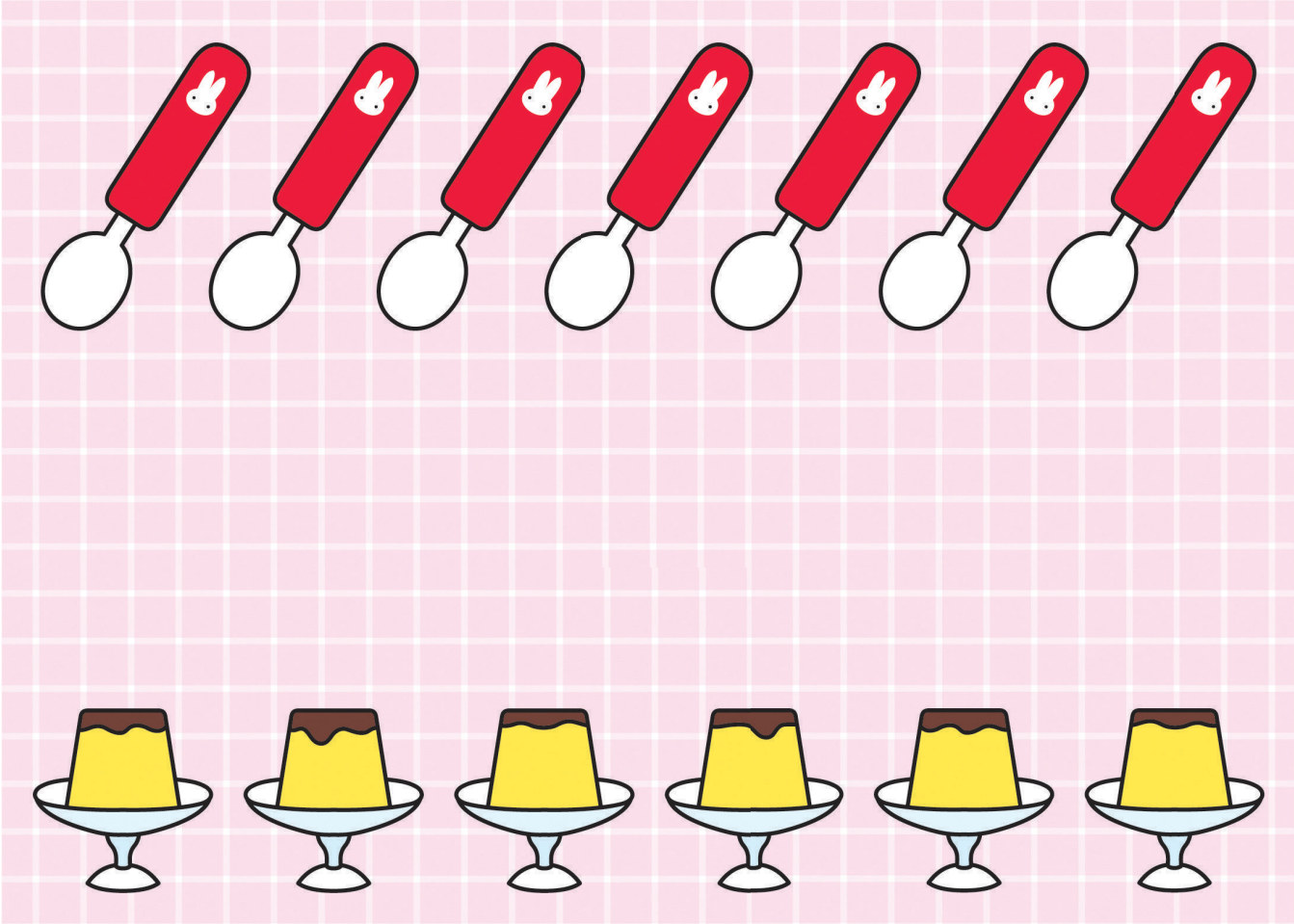

Соедини линией ложки и мороженое. Затем сравни количество. В какой группе предметов больше?

Наклей 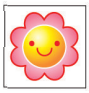 на ☐ рядом с группой, в которой предметов больше.

☐ 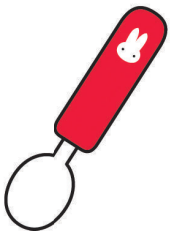

☐ 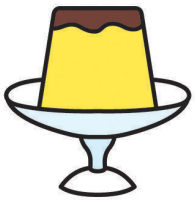

ДАВАЙ НАЙДЁМ ТАКОЕ ЖЕ КОЛИЧЕСТВО

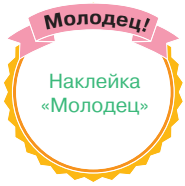

В какой группе столько же насекомых, сколько ящиков на картинке? Наклей 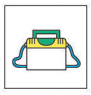 на 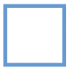 рядом с группой, в которой столько же насекомых, сколько ящиков на верхней картинке.

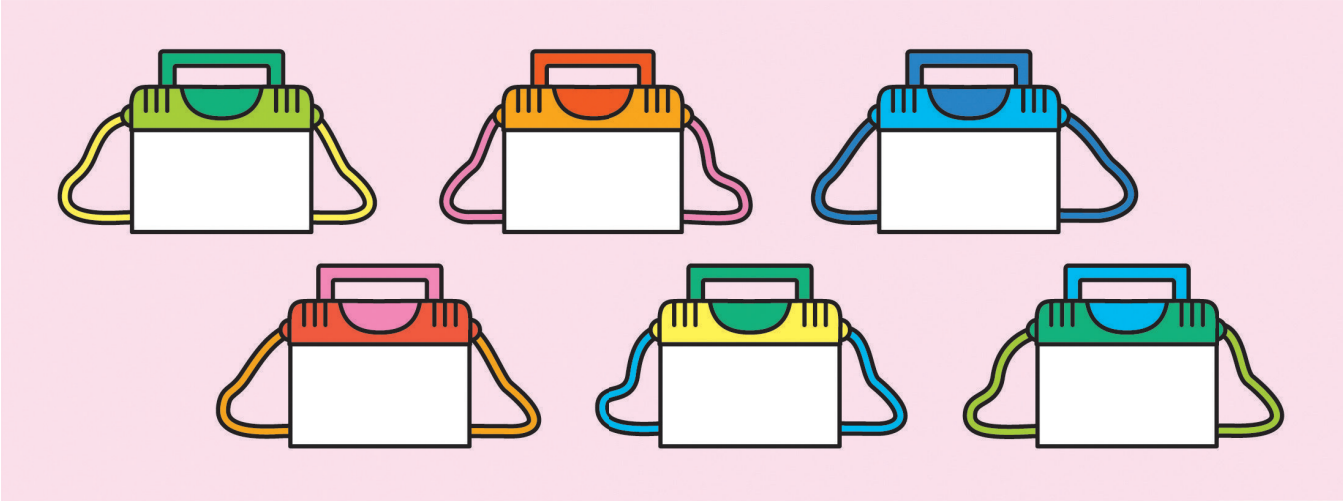

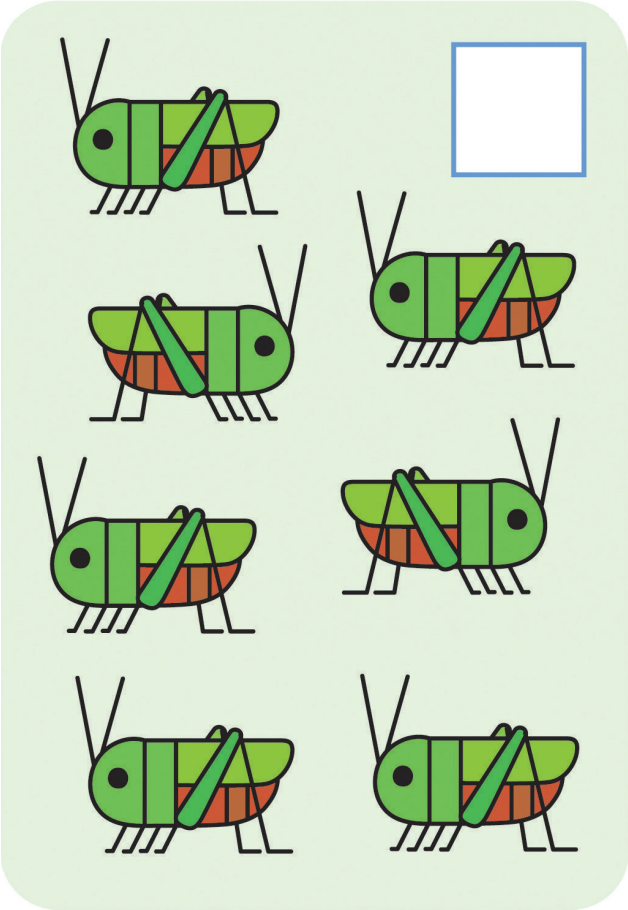

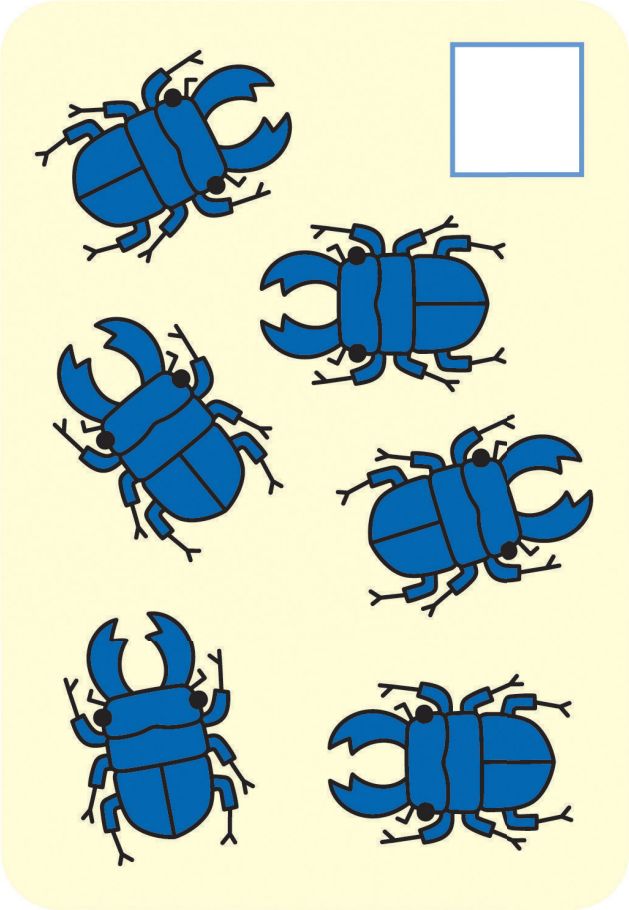

ДАВАЙ НАЙДЁМ ТАКОЕ ЖЕ КОЛИЧЕСТВО

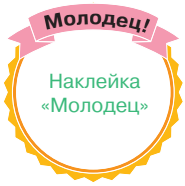

В какой группе такое же количество предметов, сколько корабликов на верхней картинке? Наклей 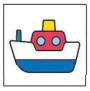 на ☐ рядом с группой, в которой столько же предметов, сколько на верхней картинке корабликов.

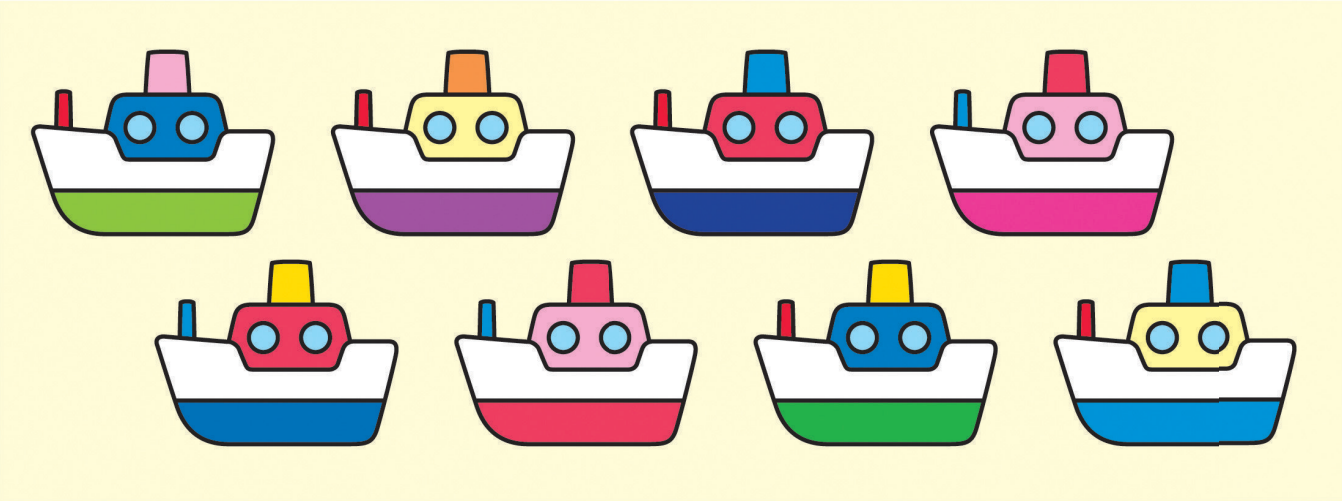

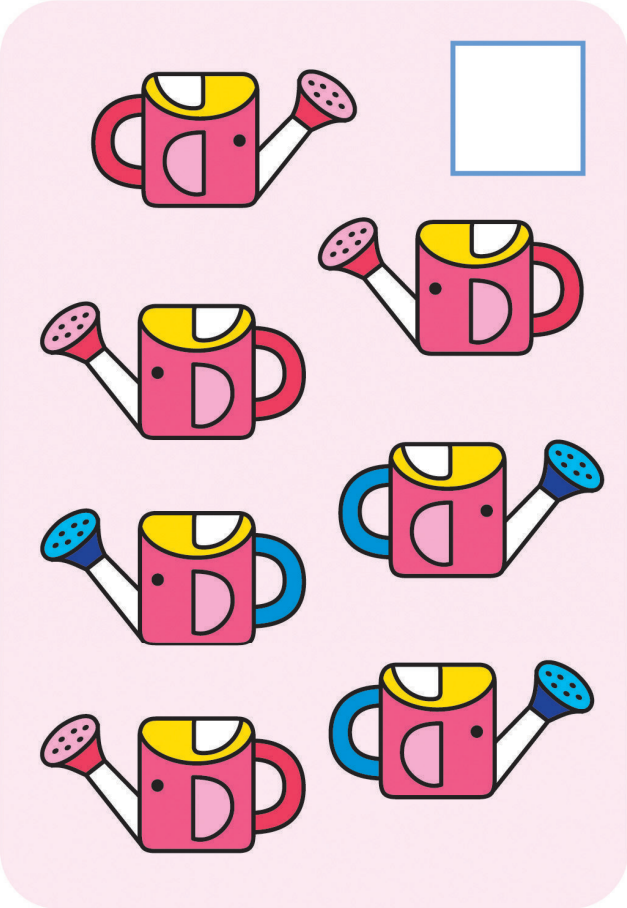

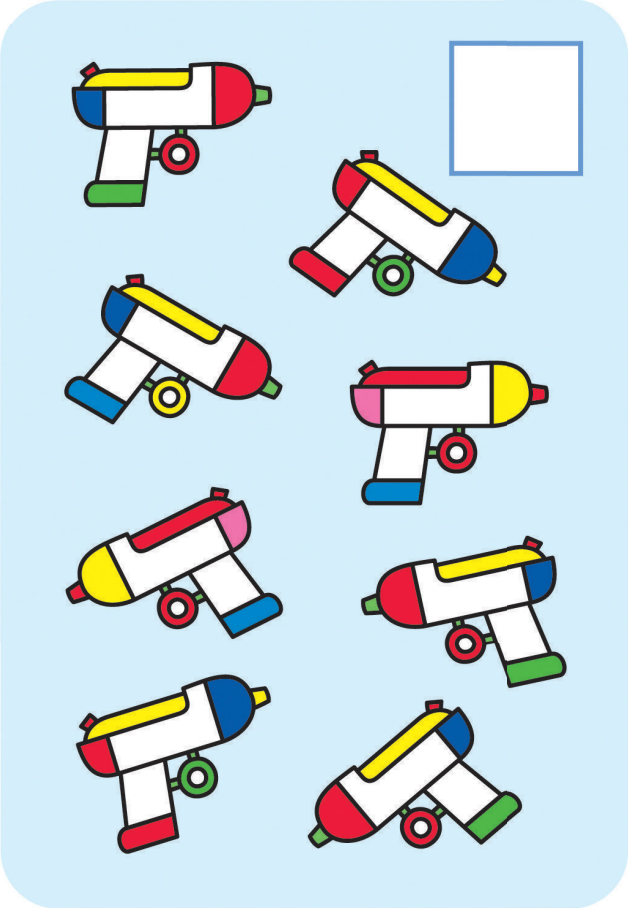

ДАВАЙ НАЙДЁМ, ЧЕГО БОЛЬШЕ

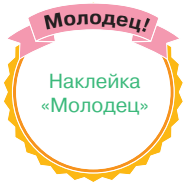

В какой группе предметов больше, чем собачек?
Наклей 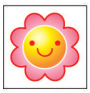 на 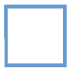 рядом с группой, в которой предметов больше.

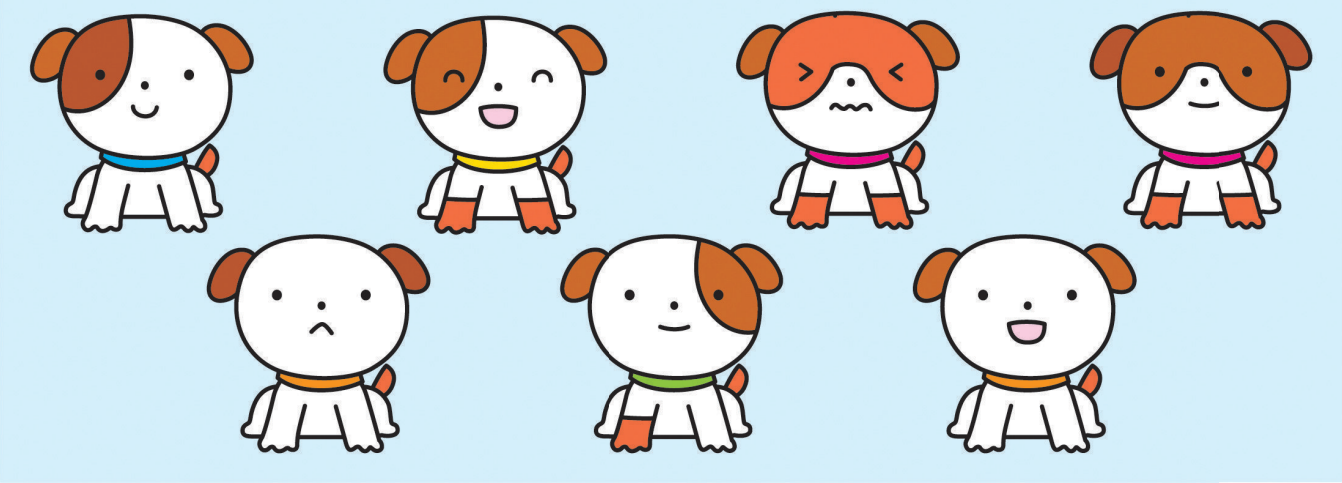

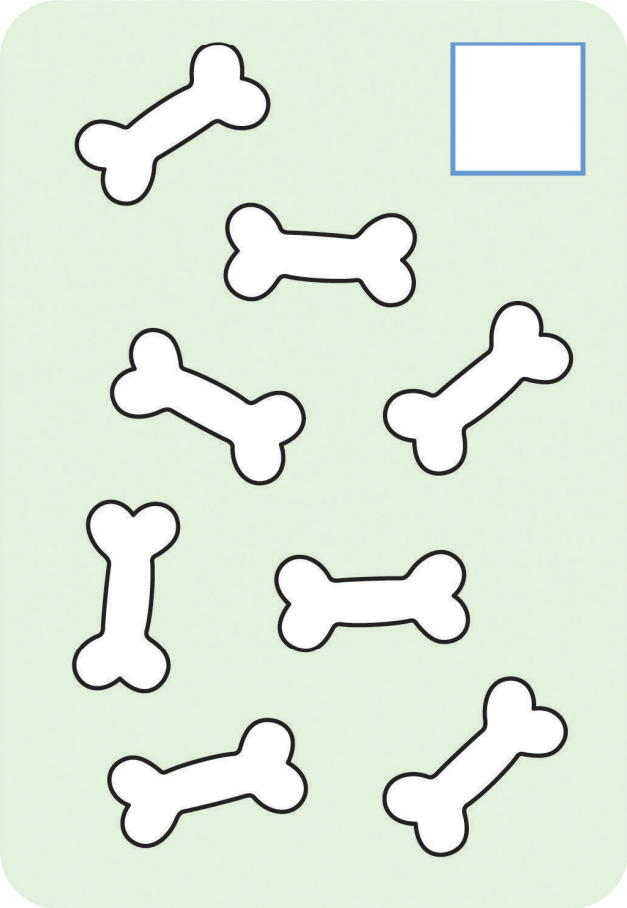

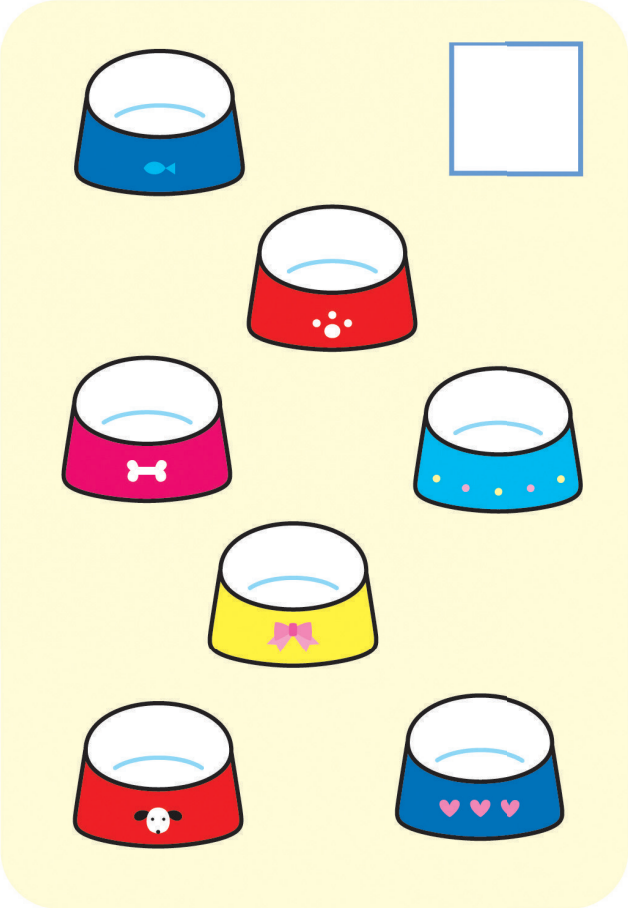

ДАВАЙ НАЙДЁМ, ЧЕГО МЕНЬШЕ

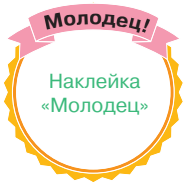

В какой группе предметов меньше, чем булочек?
Наклей 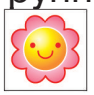 на ☐ рядом с группой, в которой предметов меньше.

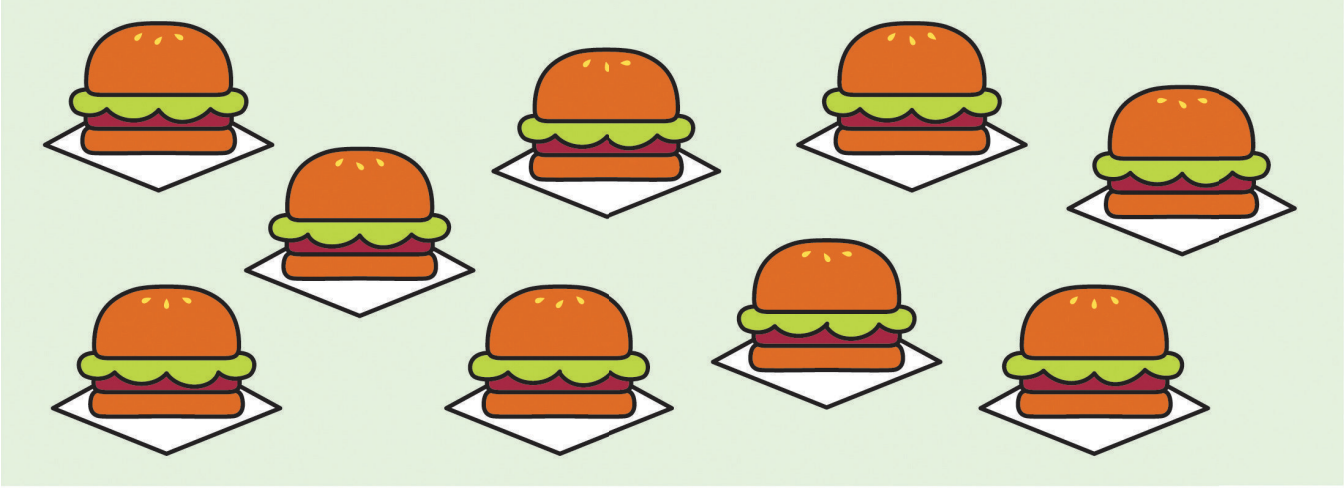

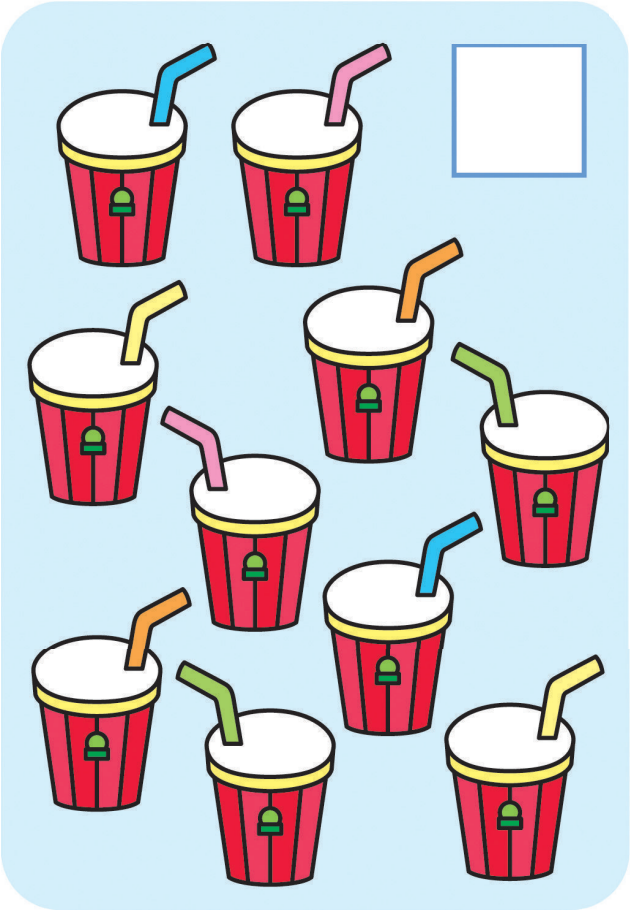

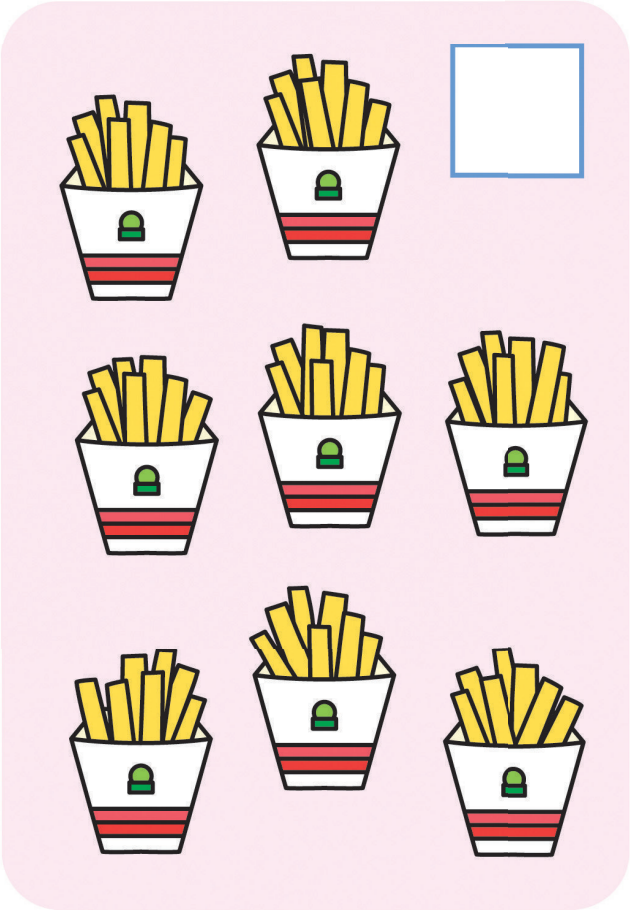